Wie lassen sich diese Körper beschreiben?

Schreibe zu jedem Körper, woran er erkannt werden kann.

Körper	Name	Beschreibung
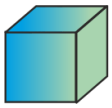	Würfel	
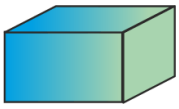	Quader	
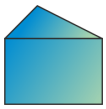	Prisma	
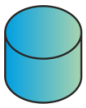	Zylinder	
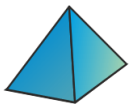	Pyramide	
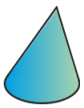	Kegel	
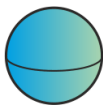	Kugel	