Wie groß sind die Summen?

Notiere zu jeder Rechnung den Überschlag.

a	462	+	1'565	=	2'027
b	5'007	+	819	=	5'826
c	6'348	+	4'309	=	10'657
d	68	+	2'237	=	2'305

Wie groß sind die Summen?

Notiere zu jeder Rechnung den Überschlag.

a	574	+	2'072	=	2'646
b	2'006	+	3'811	=	5'817
c	5'829	+	73	=	5'902
d	9'499	+	553	=	10'052

Wie groß sind die Summen?

Notiere zu jeder Rechnung den Überschlag.

a	876	+	6'595	=	7'471
b	5'345	+	68	=	5'413
c	6'107	+	987	=	7'094
d	7'323	+	4'240	=	11'563

Wie groß sind die Summen?

Notiere zu jeder Rechnung den Überschlag.

a	592	+	6'485	=		7'077
b	75	+	3'054	=		3'129
c	6'278	+	629	=		6'907
d	8'371	+	3'240	=		11'611