Wie groß sind die Produkte?

Notiere zu jeder Rechnung den Überschlag.

a	435	·	4	=	1'740
b	892	·	9	=	8'028
c	3'057	·	5	=	15'285
d	1'647	·	6	=	9'882

Wie groß sind die Produkte?

Notiere zu jeder Rechnung den Überschlag.

a	835	·	8	=	6'680
b	406	·	9	=	3'654
c	1'726	·	3	=	5'178
d	2'908	·	5	=	14'540

Wie groß sind die Produkte?

Notiere zu jeder Rechnung den Überschlag.

a	551	·	8	=	4'408
b	279	·	7	=	1'953
c	1'493	·	6	=	8'958
d	6'048	·	2	=	12'096

Wie groß sind die Produkte?

Notiere zu jeder Rechnung den Überschlag.

a	435	·	4	=	1'740
b	892	·	9	=	8'028
c	3'057	·	5	=	15'285
d	1'647	·	6	=	9'882